Materia: GEOGRAFÍA E HISTORIA (1º ESO)		
Tareas **2ª EVALUACIÓN**	Contenido: **ARTE DE LAS CIVILIZACIONES ANTIGUAS (II): EDIFICIOS**	Ficha: 1 de 4
ALUMNO/A:		**Prof. Guardia:**
Apoyo Libro de Texto (sí): tema 10 pp. 150-151 y 160-163		**FECHA Y HORA:**
Si el alumno necesitara otro folio podría utilizarlo	**Prof. que sanciona:**	

(cc) BY-NC-SA Fichas de trabajo ESO-Aula de Convivencia by Mª Begoña García Pérez is licensed under a Creative Commons Reconocimiento-NoComercial-CompartirIgual 4.0 Internacional License.

TEORÍA
ARTE DE LAS CIVILIZACIONES ANTIGUAS (II): EDIFICIOS MESOPOTÁMICOS Y EGIPCIOS

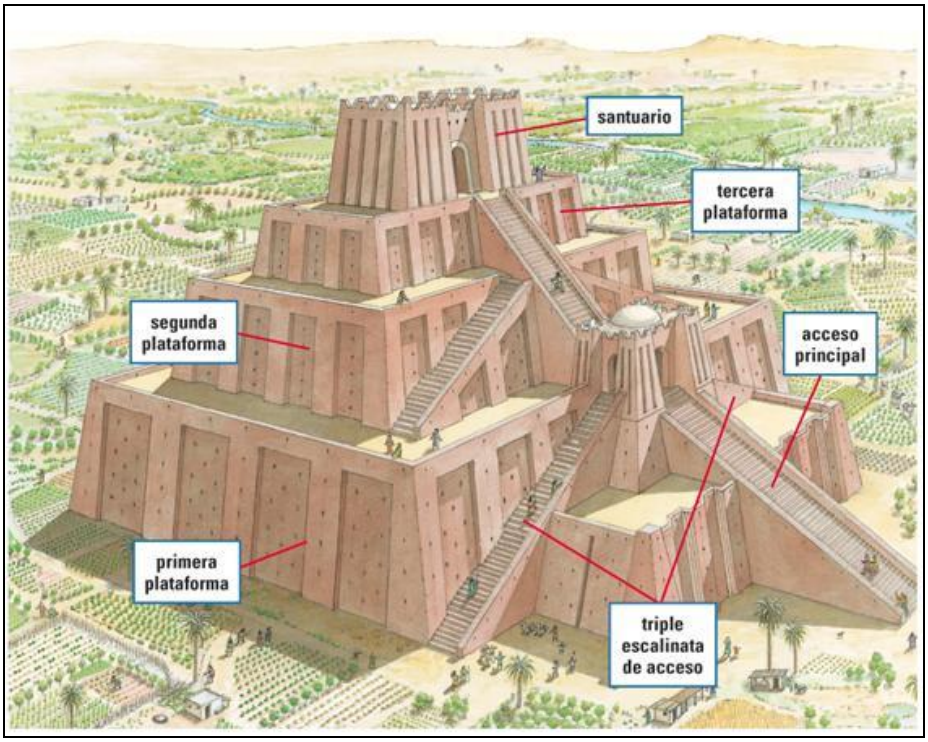

Templo mesopotámico o zigurat

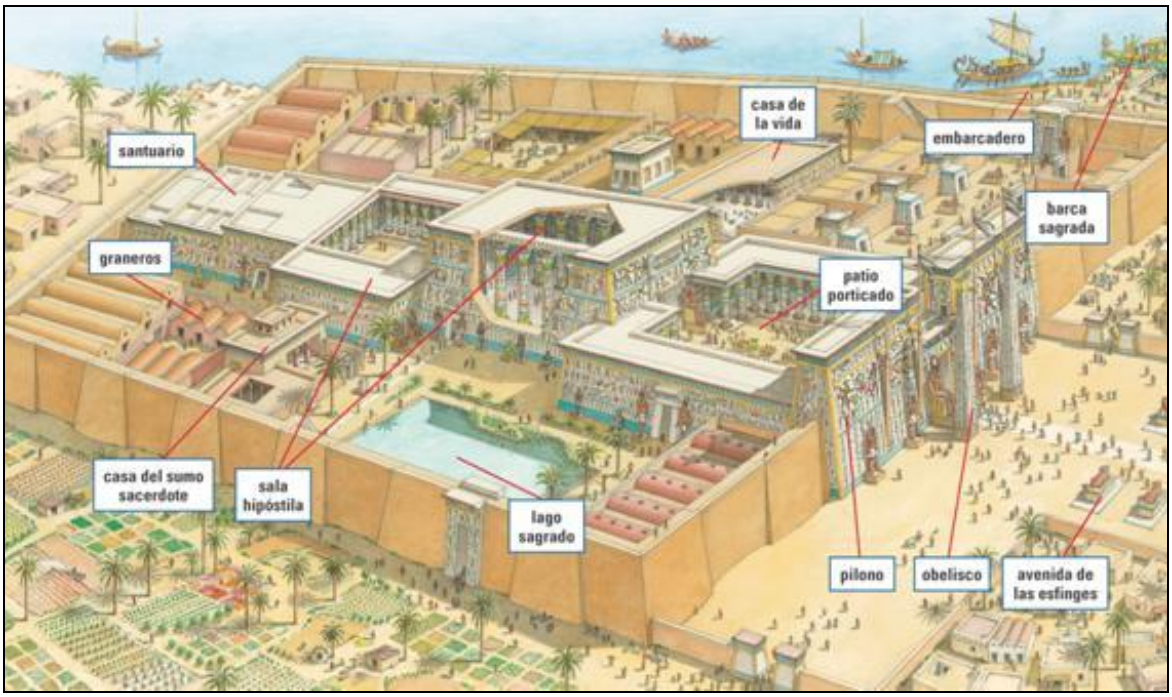

Templo egipcio

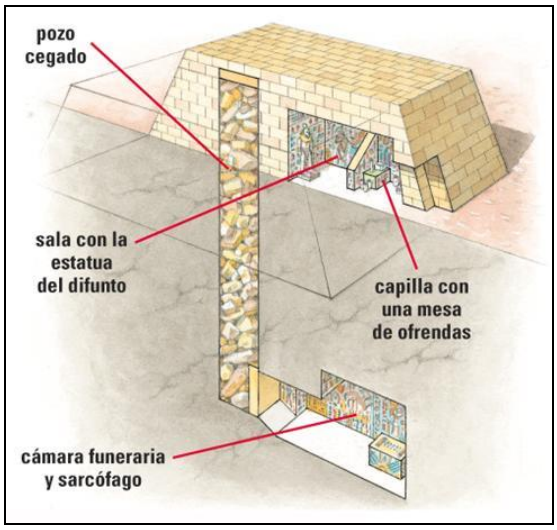

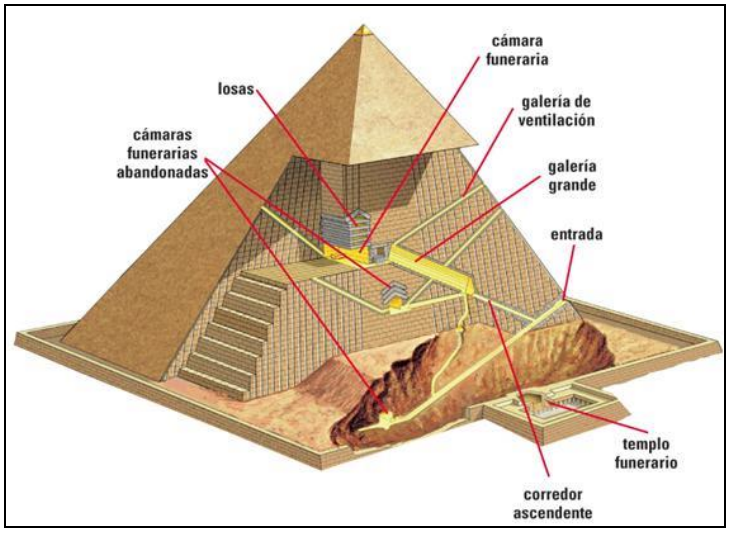

Tumbas egipcias del Imperio antiguo y medio: mastaba y pirámide

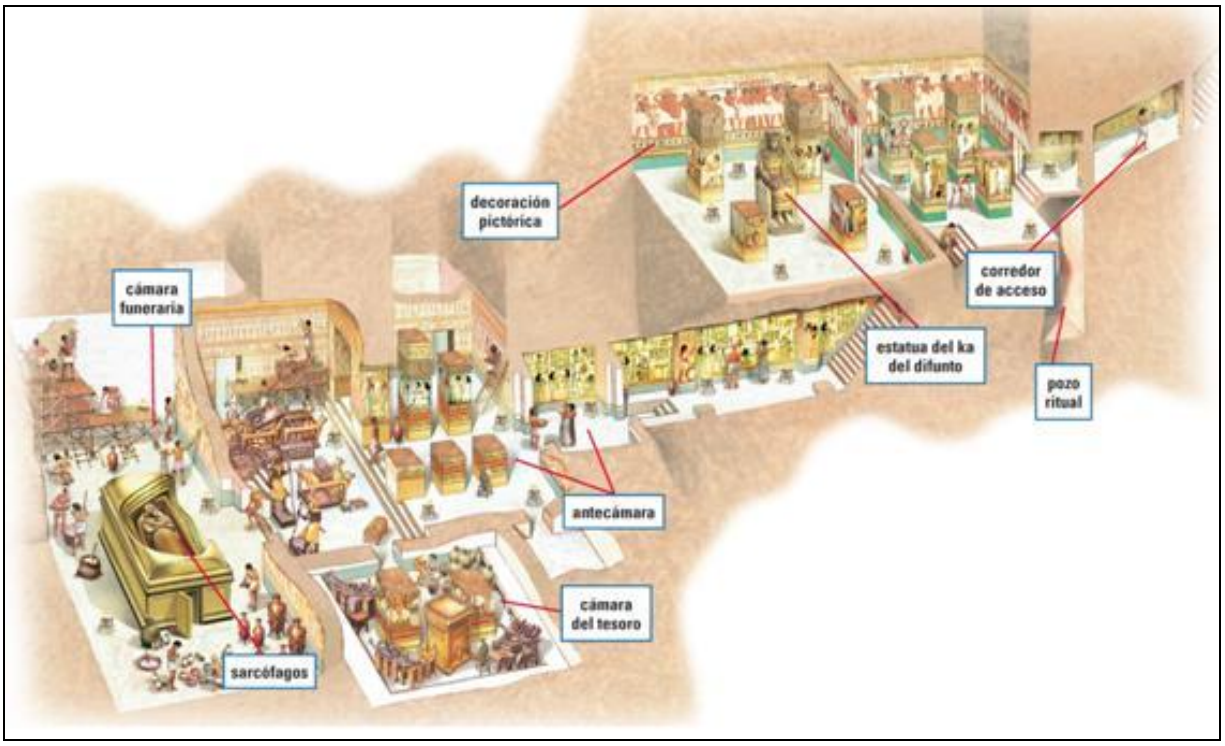

Tumbas egipcias del Imperio Nuevo: hipogeos

Dibujos del libro de texto de Vicens-Vives 1º ESO

Materia: GEOGRAFÍA E HISTORIA (1º ESO)		
Tareas **2ª EVALUACIÓN**	Contenido: **ARTE DE LAS CIVILIZACIONES ANTIGUAS (II): EDIFICIOS**	Ficha: 1 de 4
ALUMNO/A:		**Prof. Guardia:**
Apoyo Libro de Texto (sí): tema 10 pp. 150-151 y 160-163		**FECHA Y HORA:**
Si el alumno necesitara otro folio podría utilizarlo	**Prof. que sanciona:**	

(cc) BY-NC-SA Fichas de trabajo ESO-Aula de Convivencia by Mª Begoña García Pérez is licensed under a Creative Commons Reconocimiento-NoComercial-CompartirIgual 4.0 Internacional License.

EJERCICIOS

1.

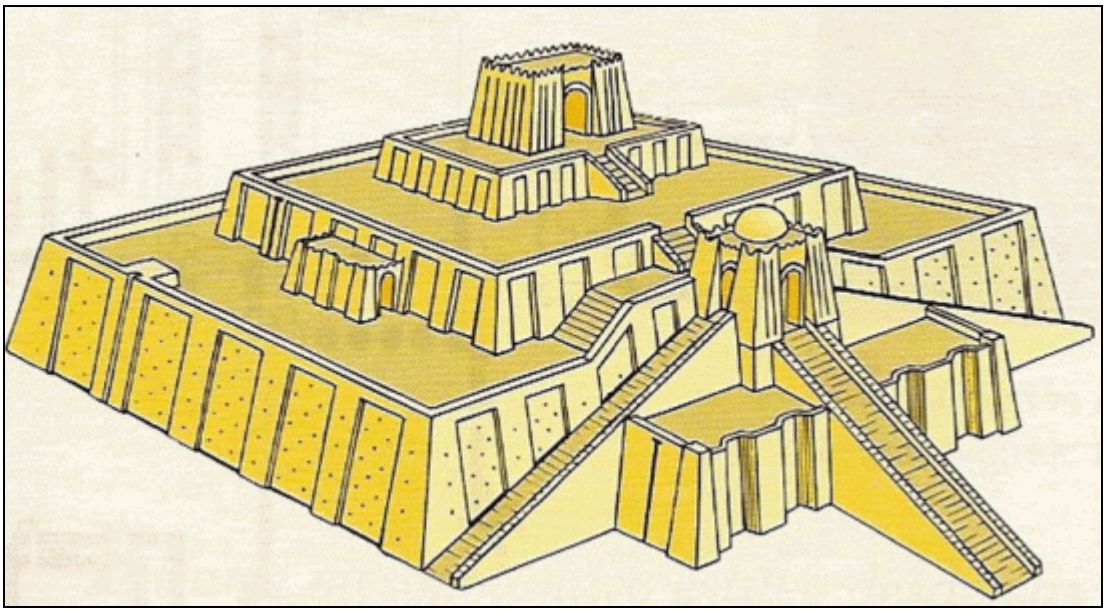

Señala mediante cartelas y flechas las distintas partes del zigurat mesopotámico.

2.

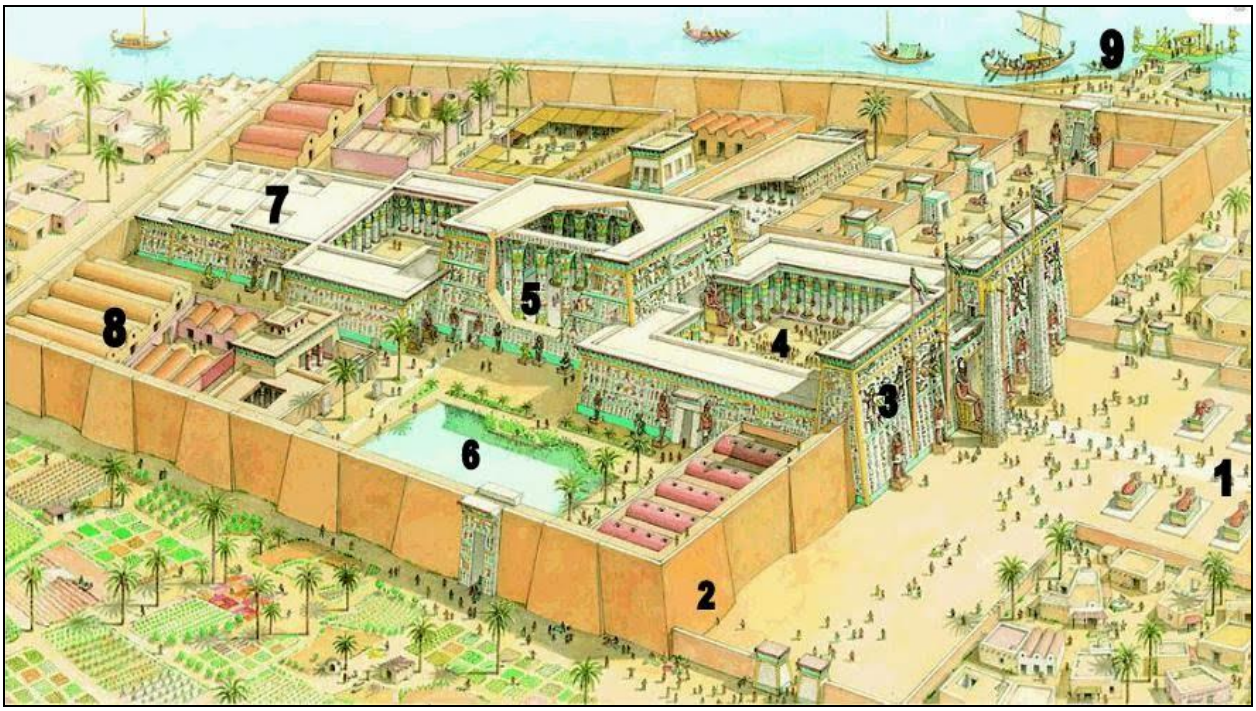

Escribe debajo del dibujo las partes del templo egipcio que corresponden a los números.

3.

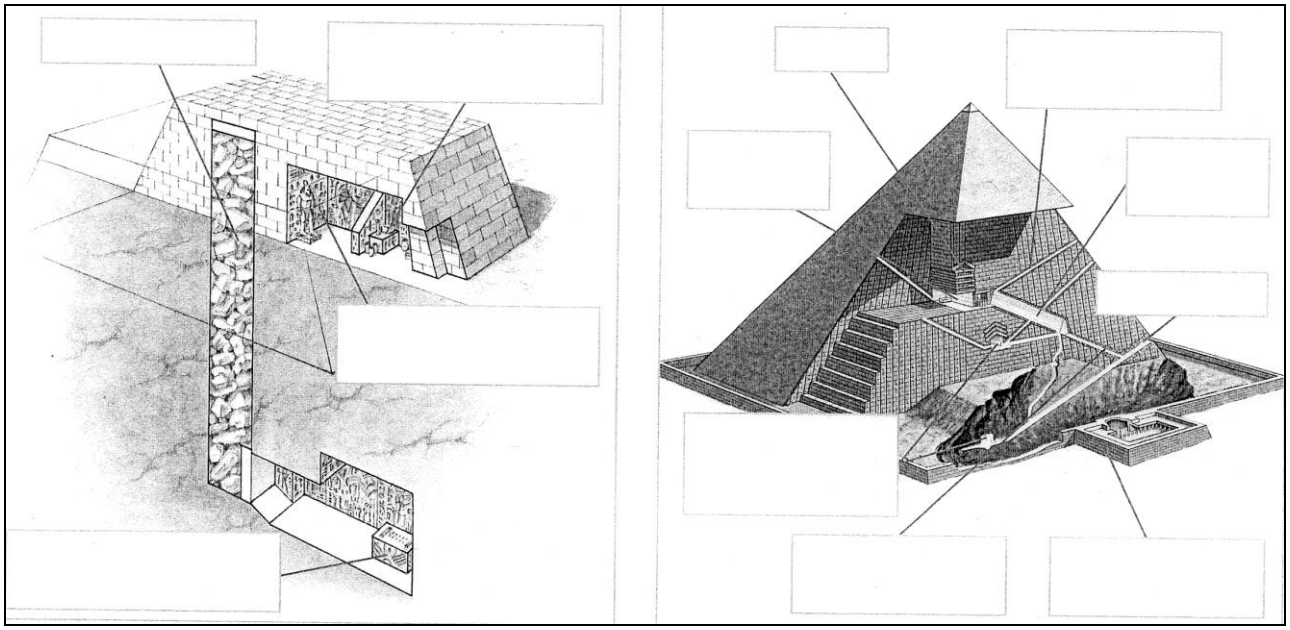

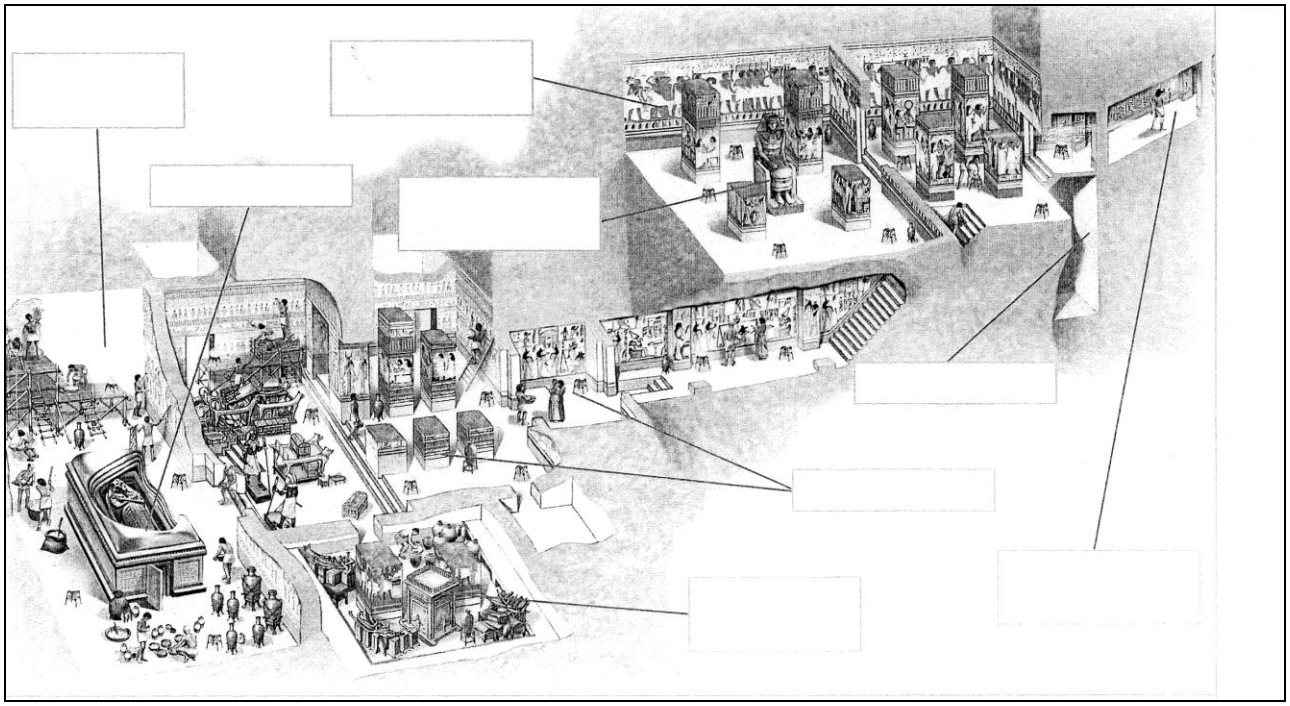

Rellena las cartelas de los tres tipos de tumbas egipcias con los nombres de las partes de cada edificio. Señala a continuación cómo se llama cada una de los tipos de tumbas y de qué época de la historia egipcia son propias.

VALORACIÓN DEL PROFESOR DE GUARDIA	¿Trabaja?	SI	NO

OBSERVACIONES